## CP-ACP16-mixte4-Phase1- fiche** élèves

**Pour chaque schéma, choisis le problème ou les problèmes qui conviennent. Puis complète les 2 autres colonnes.**

| SCHÉMA proposé | Enoncés possibles | ÉCRITURE MATHEMATIQUE | Nombre REPONSE |
|---|---|---|---|
| **Schéma A**<br> 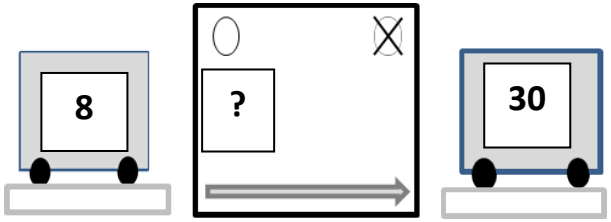 | | | |
| | | | |
| **Schéma B**<br> 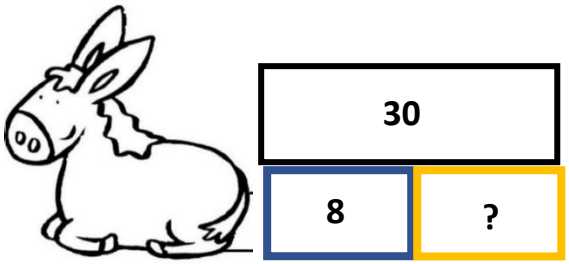 | | | |
| | | | |

| | | | |
|---|---|---|---|
| **Schéma C**<br> 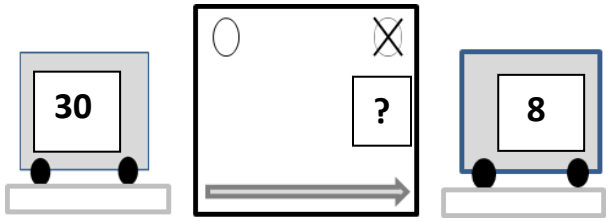 <br> | | | |
| **Schéma D**<br> 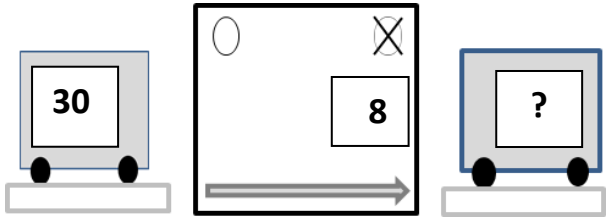 <br> | | | |